آکادمی آنلاین تیز لاین

قوی ترین پلتفرم آموزشی تیزهوشان

- برگزار کننده کلاس های آنلاین و حضوری تیزهوشان و المپیاد از پایه چهارم تا دوازدهم
- آزمون های آنلاین و حضوری
- مشاوره تخصصی

با اسکن QR کد روبرو وارد صفحه اینستاگرام آکادمی تیزلاین شو و از محتواهای آموزشی رایگان لذت ببر

TIZLINE.IR

برای ورود به صفحه اصلی سایت آکادمی تیزلاین کلیک کنید

برای دانلود دفترچه آزمون های مختلف برای هر پایه کلیک کنید

برای مطالعه مقالات بروز آکادمی تیزلاین کلیک کنید

www.Tizline.ir ۰۲۱ ۴۴۱۳ ۶۹۷۵ ۰۹۳۳ ۳۸۴ ۰۲۰۲ ۵۰۰۰۲۶۹۱۳۲۴

تاریخ: / /

پایه:

نام و نام خانوادگی:

۱.

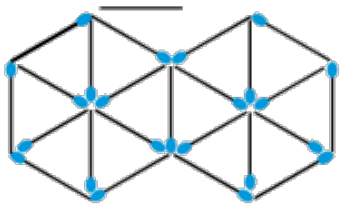

با ۲۳ چوب کبریت دو ۶ ضلعی کنار هم ساخته‌ایم. حداقل چند چوب کبریت را برداریم تا دیگر مثلثی وجود نداشته باشد؟

۱) ۸
۲) ۶
۳) ۴
۴) ۷

۲.

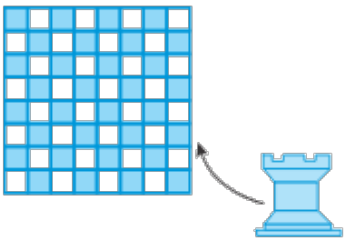

می‌دانیم رخ در یک صفحهٔ شطرنج به شکل بعلاوه حرکت می‌کند یعنی عمودی و افقی. در این صورت، فرض کنید به تعداد لازم مهرهٔ رخ داریم و یک صفحهٔ شطرنج عادی ۸ × ۸. حداکثر چند رخ می‌توان در این صفحه قرار داد به شرطی که هیچ‌کدام یکدیگر را تهدید نکنند؟

۱) ۳۲
۲) ۱۶
۳) ۸
۴) ۹

۳.

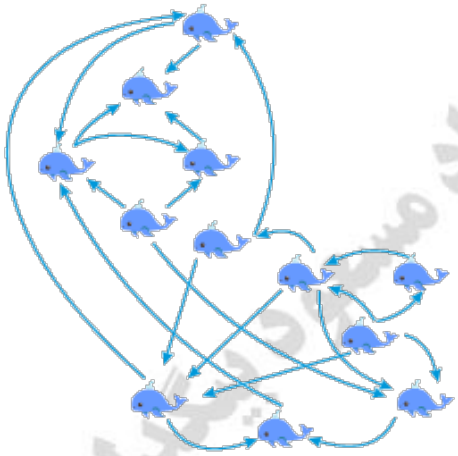

هر سال نهنگی که متوجه می‌شود هیچ نهنگ زنده‌ای را دوست ندارد، خودکشی می‌کند! چه بَدا! شکل روبه‌رو یک جامعه از نهنگ‌ها را نشان می‌دهد. اگر نهنگ A به B پیکان داشته باشد، یعنی اینکه نهنگ A، نهنگ B را دوست دارد $(A \to B)$. چند سال طول می‌کشد تا همهٔ این نهنگ‌ها خودکشی کنند؟

۱) ۱۰
۲) ۱۱
۳) ۹
۴) ۸

کانال تخصصی پیرهوشان ششم تا نهم استاد مسعود بیگدلی
@Bigbest23

تاریخ: / /

پایه:

نام و نام خانوادگی:

۴. اگر عددی را با مجموع ارقامش جمع کنیم، عدد دیگری به دست می‌آید. می‌گوییم عدد اولی مولد دومی است. مثلاً برای عدد ۲۷ داریم: $۲۷ + ۲ + ۷ = ۳۶$

در این صورت می‌گوییم عدد ۲۷ مولد ۳۶ است. در این صورت عدد ۱۰۱ چند مولد دارد؟

۱) ۲ ۲) ۱ ۳) صفر ۴) ۴

۵. کیسه‌ای طلا یافته‌ایم که ۳۰۰۰ سکه درون آن است (من و این همه خوشبختی محاله!) ولی یک از سکه‌ها (فقط یکی) تقلبی است و وزن آن از بقیه سنگین‌تر است. با حدقل چند بار وزن کردن با یک ترازوی دوکفه‌ای، سکهٔ تقلبی پیدا می‌شود؟

۱) ۱۰ ۲) ۷ ۳) ۸ ۴) ۹

۶. در جعبه‌ای ۱۰۰ گلوله ریخته شده است. هر یک از گلوله‌ها یا سفید است یا سیاه. اگر دست کم یکی از گلوله‌ها سفید باشد و از هر دو گلوله‌ای که انتخاب شوند، دست کم یکی سیاه باشد، چند گلوله سفید و چند تا سیاه هستند؟

۱) ۵۰سفید – ۵۰ سیاه ۲) ۵۱ سفید – ۴۹ سیاه ۳) ۹۹ سفید – ۱ سیاه ۴) ۹۹ سیاه – ۱ سفید

۷. اعداد ۱ و ۱ و ۲ و۳ و ۳ و ۴ و۴ و ۶ و ۸ را طوری در جدول مقابل قرار داده این که حاصل ضرب هر سطر یا ستون برابر باشند، مجموع دو عدد بخش رنگی چند است؟

۱		
	۲	
		۱

۱) ۱۴ ۲) ۱۲ ۳) ۱۰ ۴) ۸

۸. دستکم دو کانگورو در حصاری بودند. یکی از آن‌ها گفت «ما اینجا شش تاییم.» و بعد از حصار بیرون پرید. بعد، هر یک دقیقه یک کانگورو از حصار بیرون پرید و گفت همه کانگوروهایی که قبل من بیرون پریده‌اند دروغ گفته‌اند.» این کار آنقدر ادامه یافت تا هیچ کانگورویی در حصار نماند. چند کانگورو راست گفته‌اند؟

۱) ۰ ۲) ۱ ۳) ۲ ۴) ۳

کانال تخصصی نیرهوشی ششم تا نهم استاد مسعود بیگدلی @Bigbest23

تاریخ: / /

پایه:

نام و نام خانوادگی:

۹. ۶۴۵۲۱ به ۴۱۲۵۶ مثل ۳۸۲۹۷ است به .....

۱) ۸۷۹۳۲ ۲) ۲۹۸۷۳ ۳) ۸۷۹۲۳ ۴) ۹۲۸۳۷

۱۰. به‌جای علامت سوال، چه حرفی باید گذاشت؟

$A, D, G, J, ?$

۱) K ۲) L ۳) M ۴) N

۱۱.

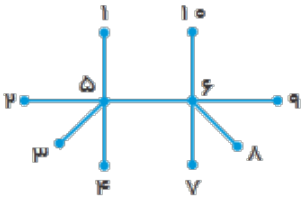

در شکل زیر، هر نقطه نمایندهٔ یک شهر و هر پاره خط نمایندهٔ یک جاده به طول ۲۰ کیلومتر است. برای مسافرت میان چند جفت شهر باید ۴۰ کیلومتر طی کنیم؟ برای نمونه، دو شهر ۱ و ۶ فاصله‌ای برابر ۴۰ کیلومتر دارند.

۱) ۸ ۲) ۱۰ ۳) ۱۲ ۴) ۲۰

۱۲.

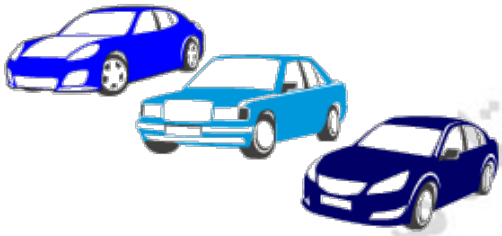

سارا و ساغر و ساقی هر کدام یک خودروی ملی دارند. آن‌ها به چند طریق می‌توانند سوار اتومبیل‌هایشان شوند به‌طوری که هیچ‌کس سوار خودروی خودش نشود؟

۱) ۱ ۲) ۲ ۳) ۴ ۴) ۸

۱۳.

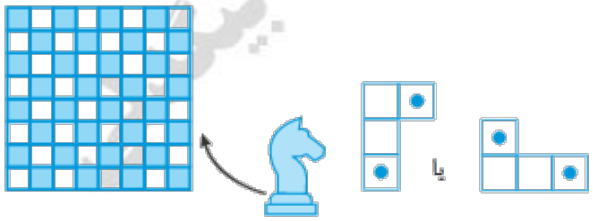

می‌دانیم حرکت اسب در بازی شطرنج به شکل L است، یعنی در شکل مقابل، نقطهٔ شروع و پایان را مشخص کردیم. در یک صفحهٔ شطرنج ۸ × ۸، حداکثر چند مهرهٔ اسب می‌توان قرار داد، به‌طوری که هیچ دو اسبی یکدیگر را تهدید نکنند؟

۱) ۱۶ ۲) ۱۷ ۳) ۲۴ ۴) ۳۲

کانال تخصصی هوشان ششم تا نهم است @Bigbest23

MASOUD BIGDELI

@Mathmovie6 Bigbest23 @Mathmovie6

تاریخ: / /

پایه:

نام و نام خانوادگی:

۱۴.

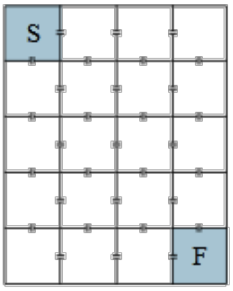

اتاق‌های مربع شکلی ساخته شده است که هر ۴ دیوار اتاق دَر دارد و شخص می‌تواند از اتاقی به اتاق مجاور وارد شود. اگر سامان در اتاق رنگی ایستاده باشد، برای رسیدن به اتاق رنگی دیگر، چند حالت مختلف وجود دارد (به‌طوری که کوتاه‌ترین مسیر را برود)؟

۱) ۳۲ ۲) ۳۳

۳) ۳۵ ۴) ۳۶

۱۵. جهانگردی به جزیره‌ای رسید که هر کدام از ساکنانش راستگو بودند (همیشه راست می‌گفتند) یا دروغگو بودند. او چهار بومی را دید و از هر کدامشان پرسید که از سه نفر دیگر، چند نفرشان راستگو هستند. سه تا از آن‌ها گفتند که فقط یک نفر راستگو است و یکی هم گفت که دو نفر راستگو هستند. جهانگرد چند راستگو دید؟

۱) ۰ ۲) ۱ ۳) ۲ ۴) ۳

کانال تخصصی تیزهوشان ششم تا نهم استاد مسعود بیگدلی
@Bigbest23

تاریخ: / /

پایه:

نام و نام خانوادگی:

پاسخنامه کلیدی

۱. ۴	۷. ۱	۱۰. ۳	۱۳. ۴	۱. ۲
۲. ۳	۸. ۲	۱۱. ۴	۱۴. ۳	۴. ۱
۳. ۱	۹. ۳	۱۲. ۲	۱۵. ۱	۵. ۳
				۶. ۴
				۲. ۳
				۳. ۳

کانال تخصصی تیزهوشان ششم تا نهم استاد مسعود بیگدلی
@Bigbest23

آکادمی آموزشی تیزلاین

با حضور اساتید برگزیده ی کشوری تیزهوشان و کنکور

مجری همایش کلاس و آزمون در سراسر کشور

برنامه کلاس های دوره ابتدایی آکادمی تیزلاین

ششم

دکتر قربانی
ترم دو دوره سالانه
علوم تیزهوشان
از ۱ بهمن ، چهارشنبه ها
۱۸:۱۵ – ۱۹:۳۰
۱۲ جلسه
۳۵۰.۰۰۰

استاد مسعود بیگدلی
ترم دو دوره سالانه
هوش و خلاقیت
از ۲۹ دی ، دوشنبه ها
۲۰:۰۰ – ۲۱:۱۵
۱۲ جلسه
۳۵۰.۰۰۰

ششم

استاد مسعود بیگدلی
ترم دو دوره سالانه
ریاضی تیزهوشان
از ۲۹ دی ، دوشنبه ها
۱۶:۳۰ تا ۱۷:۴۵
۱۲ جلسه
۳۵۰.۰۰۰

پنجم

استاد وحید گوران
ترم دو دوره سالانه
ریاضی پیشرفت
از ۲۸ دی ، یک شنبه ها
۱۸:۱۵ – ۱۹:۳۰
۱۲ جلسه
۳۵۰.۰۰۰

ششم

استاد حسن ربانی
دوره سالانه
فارسی تیزهوشان
از ۱ آذر، شنبه ها
۲۰:۰۰ – ۲۱:۱۵
۱۵ جلسه
۴۵۰.۰۰۰

چهارم

استاد وحید گوران
ترم دو دوره سالانه
ریاضی پیشرفت
از ۲۸ دی ، یک شنبه ها
۱۶:۳۰ – ۱۷:۴۵
۱۲ جلسه
۳۵۰.۰۰۰

استاد پیمان لایق
ترم دو دوره سالانه
ساینس (علوم به لاتین)
از ۲۹ دی ، دو شنبه ها
۲۰:۰۰ – ۲۱:۱۵
۱۲ جلسه: ۳۵۰.۰۰۰
ظرفیت: ۱۵ نفر

استاد سعید موساوند
زبان انگلیسی، ترم زمستان
سه شنبه ها از ۳۰ دی
۲۰:۰۰ – ۲۱:۱۵
جمعه ها از ۳ بهمن
۱۶:۳۰ – ۱۷:۴۵
۲۰:۰۰ – ۲۱:۱۵
۱۰ جلسه: ۴۰۰.۰۰۰
ظرفیت هر گروه: ۱۰ نفر

تیزلاینی_شو

آزمون های آکادمی تیزلاین
شبیه ساز ترین آزمون تیزهوشان

- چهارم: ۵ + ۱ مرحله
- پنجم: ۸ + ۱ مرحله
- ششم: ۱۰ + ۱ مرحله
- هفتم: ۶ + ۱ مرحله
- هشتم: ۶ + ۱ مرحله
- نهم: ۱۰ + ۱ مرحله
- دهم: ۷ + ۱ مرحله

چهارم تا دهم

با طراحی اساتید برجسته تیزهوشان کشور
استاد مسعود بیگدلی، استاد فرزاد تندرو، استاد میثم بهرامی
دکتر میثم کوهگرد، استاد مهدی مهدی زاده، دکتر قربانی و...

آنلاین و حضوری در نمایندگی ها

تیزلاینی_شو

ثبت نام در سایت رسمی آکادمی تیزلاین

www.Tizline.ir ۰۲۱ ۴۴۱۳ ۶۹۷۵ ۰۹۳۳ ۳۸۴ ۰۲۰۲

آکادمی آموزشی تیزلاین

با حضور اساتید برگزیده ی کشوری تیزهوشان و کنکور

مجری همایش کلاس و آزمون در سراسر کشور

برنامه کلاس های آکادمی تیزلاین : پایه هفتم

استاد مسعود بیگدلی
ترم دو دوره سالانه
ریاضی تیزهوشان هفتم
از ۲۹ دی، دوشنبه ها
۱۸:۱۵ – ۱۹:۳۰
۱۲ جلسه
۳۵۰.۰۰۰

استاد مسعود بیگدلی
ترم دو دوره سالانه
هوش و استعداد تحلیلی
از ۲ بهمن، پنج شنبه ها
۲۰:۰۰ – ۲۱:۱۵
۱۲ جلسه
۳۵۰.۰۰۰

دکتر قربانی
ترم دو دوره سالانه
علوم تیزهوشان هفتم
از ۱ بهمن، چهارشنبه ها
۲۰:۰۰ – ۲۱:۱۵
۱۲ جلسه
۳۵۰.۰۰۰

استاد مجید غلامی
دوره سالانه
از ۲۹ دی، دوشنبه ها
۲۰:۰۰ – ۲۱:۱۵
۱۰ جلسه
۳۰۰.۰۰۰

استاد پیمان لایق
از ۲۹ دی
ساینس (علوم به لاتین)
دوشنبه ها
۲۰:۰۰ – ۲۱:۱۵
۱۲ جلسه
۳۵۰.۰۰۰

استاد سعید موسی وند
زبان انگلیسی
جمعه ها از ۳ بهمن
۱۶:۳۰ – ۱۷:۴۵
۲۰:۰۰ – ۲۱:۱۵
سه شنبه ها از ۳۰ دی
۲۰:۰۰ – ۲۱:۱۵
۱۰ جلسه
۴۰۰.۰۰۰

دکتر کاظم غریبی
دوره سالانه
فارسی تیزهوشان هفتم
از ۱ آذر ، شنبه ها
۲۰:۰۰ – ۲۱:۱۵
۱۵ جلسه
۴۵۰.۰۰۰

استاد بهزاد اسداله
استاد حسین حسین زاده
المپیاد ریاضی
از ۲ آذر ، یک شنبه ها
۲۰:۰۰ – ۲۱:۱۵
۱۵ جلسه
۴۵۰.۰۰۰

دکتر میثم کوهگرد
المپیاد فیزیک
از ۶ آذر
پنج شنبه ها
۲۰:۰۰ – ۲۱:۱۵
۱۵ جلسه
۴۵۰.۰۰۰

دکتر قربانی
المپیاد زیست شناسی
از ۴ آذر
سه شنبه ها
۱۸:۱۵ – ۱۹:۳۰
۱۵ جلسه
۴۵۰.۰۰۰

ثبت نام در سایت رسمی آکادمی تیزلاین
www.Tizline.ir

تیزلاینی _ شو

دوره سالانه شامل دو ترم ۱۲ جلسه ای با ویدیو قابل دانلود و جزوه قابل پرینت است .

دوره زبان فارسی تیزهوشان به صورت سالانه ۱۵ جلسه است .

آنلاین

۰۲۱ ۴۴۱۳ ۶۹۷۵ ۰۹۳۳ ۳۸۴ ۰۲۰۲ ۵۰۰۰۲۶۹۱۳۲۴

mathmovie6 Tizline.ir

www.Tizline.ir @Bigbest23 ۰۹۳۳ ۳۸۴ ۰۲۰۲ ۵۰۰۰۲۶۹۱۳۲۴ ۰۲۱ ۴۴۱۳ ۶۹۷۵

مجری همایش کلاس و آزمون در سراسر کشور

با حضور اساتید برگزیده ی کشوری تیزهوشان و کنکور

برنامه کلاس های آکادمی تیزلاین : پایه هشتم

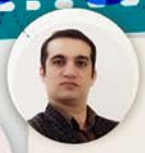

استاد میثم بهرامی جویا
ترم دو دوره سالانه
ریاضی تیزهوشان هشتم
از ۱ بهمن، چهارشنبه ها
۲۰:۰۰ – ۲۱:۱۵
۱۲ جلسه
۳۵۰.۰۰۰

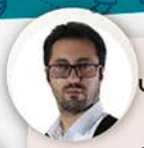

استادمسعودبیگدلی
ترم دو دوره سالانه
هوش و استعداد تحلیلی
از ۲ بهمن، پنجشنبه ها
۲۰:۰۰ – ۲۱:۱۵
۱۲ جلسه
۳۵۰.۰۰۰

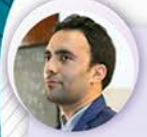

دکتـــر قربانی
ترم دو دوره سالانه
علوم تیزهوشان هشتم
از ۲۸ دی، یک شنبه ها
۱۸:۱۵ – ۱۹:۳۰
۱۲ جلسه
۳۵۰.۰۰۰

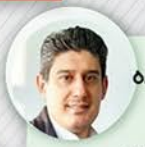

استاد مهدی مهدی زاده
دوره سالانه
فارسی تیزهوشان هشتم
از ۱ آذر ، شنبه ها
۱۸:۱۵ – ۱۹:۳۰
۱۵ جلسه
۴۵۰.۰۰۰

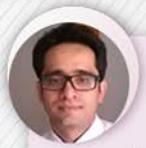

استاد پیمان لایق
از۲۹ دی
ساینس (علوم به لاتین)
دو شنبه ها
۲۰:۰۰ – ۲۱:۱۵
۱۲ جلسه
۳۵۰.۰۰۰

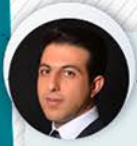

استاد سعید موساوند
زبان انگلیسی
جمعه ها از ۳ بهمن
۱۶:۳۰ – ۱۷:۴۵
۲۰:۰۰ – ۲۱:۱۵
سه شنبه ها از۳۰ دی
۲۰:۰۰ – ۲۱:۱۵
۱۰ جلسه
۴۰۰.۰۰۰

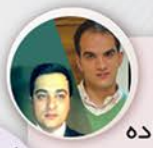

استاد بهزاد اسداله
استاد حسین حسین زاده
المپیاد ریاضی
از ۲ آذر، یک شنبه ها
۲۰:۰۰ – ۲۱:۱۵
۱۵ جلسه
۴۵۰.۰۰۰

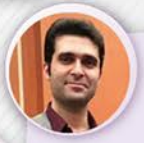

دکتر میثم کوهگرد
المپیادفیزیک
از ۶ آذر
پنج شنبه ها
۲۰:۰۰ – ۲۱:۱۵
۱۵ جلسه
۴۵۰.۰۰۰

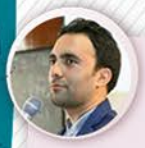

دکتـــر قربانی
المپیاد زیست شناسی
از ۴ آذر
سه شنبه ها
۱۸:۱۵ – ۱۹:۳۰
۱۵ جلسه
۴۵۰.۰۰۰

ثبت نام در سایت رسمی آکادمی تیزلاین
www.Tizline.ir
#تیزلاینی_شو

دوره سالانه شامل دو ترم ۱۲ جلسه ای با ویدیو قابل دانلود و جزوه قابل پرینت است .
دوره زبان فارسی تیزهوشان به صورت سالانه ۱۵ جلسه است .

آنلاین

۰۲۱ ۴۴۱۳ ۶۹۷۵ ۰۹۳۳ ۳۸۴ ۰۲۰۲ ۵۰۰۰۲۶۹۱۳۲۴

آکادمی آموزشی تیزلاین

برنامه کلاس های آکادمی تیزلاین : پایه نهم

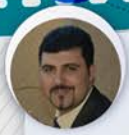

استاد فرزاد تندرو
ترم دو دوره سالانه
ریاضی تیزهوشان نهم
از ۱ بهمن، چهارشنبه ها
۲۰:۰۰ – ۲۱:۱۵
۱۲ جلسه
۳۵۰.۰۰۰

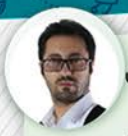

استاد مسعود بیگدلی
ترم دو دوره سالانه
هوش و استعداد تحلیلی
از ۲ بهمن، پنجشنبه ها
۲۰:۰۰ – ۲۱:۱۵
۱۲ جلسه
۳۵۰.۰۰۰

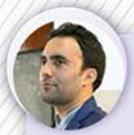

دکتر قربانی
ترم دو دوره سالانه
علوم تیزهوشان نهم
از ۲۸ دی، یک شنبه ها
۲۰:۰۰ – ۲۱:۱۵
۱۲ جلسه
۳۵۰.۰۰۰

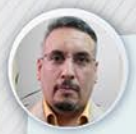

استاد مجید غلامی
دوره سالانه
از ۲۹ دی، دوشنبه ها
۲۰:۰۰ – ۲۱:۱۵
۱۰ جلسه
۳۰۰.۰۰۰

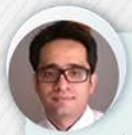

استاد پیمان لایق
از ۲۹ دی
ساینس (علوم به لاتین)
دوشنبه ها
۲۰:۰۰ – ۲۱:۱۵
۱۲ جلسه
۳۵۰.۰۰۰

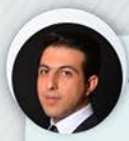

استاد سعید موساوند
زبان انگلیسی
جمعه ها از ۳ بهمن
۱۶:۳۰ – ۱۷:۴۵
۲۰:۰۰ – ۲۱:۱۵
سه شنبه ها از ۳۰ دی
۲۰:۰۰ – ۲۱:۱۵
۱۰ جلسه
۴۰۰.۰۰۰

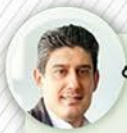

استاد مهدی مهدی زاده
دوره سالانه
فارسی تیزهوشان نهم
از ۱ آذر ، شنبه ها
۲۰:۰۰ – ۲۱:۱۵
۱۵ جلسه
۴۵۰.۰۰۰

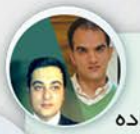

استاد بهزاد اسداله
استاد حسین حسین زاده
المپیاد ریاضی
از ۲ آذر، یک شنبه ها
۲۰:۰۰ – ۲۱:۱۵
۱۵ جلسه
۴۵۰.۰۰۰

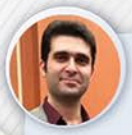

دکتر میثم کوهگرد
المپیاد فیزیک
از ۶ آذر
پنج شنبه ها
۲۰:۰۰ – ۲۱:۱۵
۱۵ جلسه
۴۵۰.۰۰۰

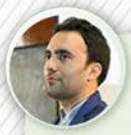

دکتر قربانی
المپیاد زیست شناسی
از ۴ آذر
سه شنبه ها
۱۸:۱۵ – ۱۹:۳۰
۱۵ جلسه
۴۵۰.۰۰۰

ثبت نام در سایت رسمی آکادمی تیزلاین
www.Tizline.ir
#تیزلاینی_شو

دوره سالانه شامل دو ترم ۱۲ جلسه ای با ویدیو قابل دانلود و جزوه قابل پرینت است .
دوره زبان فارسی تیزهوشان به صورت سالانه ۱۵ جلسه است .

آنلاین

۰۲۱ ۴۴۱۳ ۶۹۷۵ ۰۹۳۳ ۳۸۴ ۰۲۰۲ ۵۰۰۰۲۶۹۱۳۲۴

با حضور اساتید برگزیده ی کشوری تیزهوشان و کنکور

مجری همایش کلاس و آزمون در سراسر کشور

mathmovie6 Tizline.ir

www.Tizline.ir @Bigbest23 ۰۹۳۳ ۳۸۴ ۰۲۰۲ ۵۰۰۰۲۶۹۱۳۲۴ ۰۲۱ ۴۴۱۳ ۶۹۷۵

مجری همایش کلاس و آزمون در سراسر کشور

با حضور اساتید برگزیده ی کشوری تیزهوشان و کنکور

برنامه کلاس های آکادمی تیزلاین:

پایه دهم

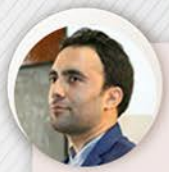

دکتر قربانی
ترم دو دوره سالانه
شیمی پیشرفته دهم
از ۲۷ دی، شنبه ها
۲۰:۰۰ – ۲۱:۱۵
۱۲ جلسه
۳۵۰.۰۰۰

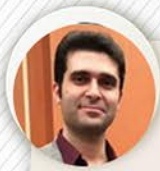

دکتر میثم کوهگرد
ترم دو دوره سالانه
فیزیک پیشرفته دهم
از ۲۹ دی ، دوشنبه ها
۲۰:۰۰ – ۲۱:۱۵
۱۲ جلسه
۳۵۰.۰۰۰

#تیزلاینی_شو

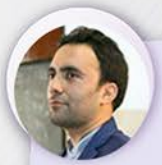

دکتر قربانی
ترم دو دوره سالانه
زیست شناسی پیشرفته دهم
از ۳۰ دی، سه شنبه ها
۲۰:۰۰ – ۲۱:۱۵
۱۲ جلسه
۳۵۰.۰۰۰

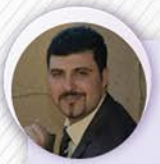

استاد فرزاد تندرو
ترم دو دوره سالانه
ریاضی پیشرفته دهم
از ۱ بهمن، چهار شنبه ها
۱۸:۱۵ – ۱۹:۳۰
۱۲ جلسه
۳۵۰.۰۰۰

ثبت نام در سایت رسمی آکادمی تیزلاین

www.Tizline.ir

دوره سالانه شامل دو ترم ۱۲ جلسه ای با ویدیو قابل دانلود و جزوه قابل پرینت است .

۰۲۱ ۴۴۱۳ ۶۹۷۵ ۰۹۳۳ ۳۸۴ ۰۲۰۲ ۵۰۰۰۲۶۹۱۳۲۴