آکادمی آنلاین تیز لاین

قوی ترین پلتفرم آموزشی تیزهوشان

- برگزار کننده کلاس های آنلاین و حضوری تیزهوشان و المپیاد از پایه چهارم تا دوازدهم
- آزمون های آنلاین و حضوری
- مشاوره تخصصی

با اسکن QR کد روبرو وارد صفحه اینستاگرام آکادمی تیزلاین شو و از محتواهای آموزشی رایگان لذت ببر

TIZLINE.IR

برای ورود به صفحه اصلی سایت آکادمی تیزلاین کلیک کنید

برای دانلود دفترچه آزمون های مختلف برای هر پایه کلیک کنید

برای مطالعه مقالات بروز آکادمی تیزلاین کلیک کنید

www.Tizline.ir ۰۲۱ ۴۴۱۳ ۶۹۷۵ ۰۹۳۳ ۳۸۴ ۰۲۰۲ ۵۰۰۰۲۶۹۱۳۲۴

تاریخ: / /

پایه:

نام و نام خانوادگی:

۱. چند عدد وجود دارد که قطع‌شده‌ی آن با تقریب کم‌تر از ۰٫۱ عدد ۶ شود؟ (گیلان)

۱) یکی ۲) ۱۰ تا ۳) هیچی ۴) بی‌شمار

۲. در یک مزرعه، تعداد پاهای مرغ‌ها با تقریب کم‌تر از ۱۰ به روش گردکردن ۳۲۰ شده است. حداقل چند مرغ در این مزرعه وجود دارد؟ (یزد)

۱) ۱۶۲ ۲) ۱۶۰ ۳) ۱۶۱ ۴) ۱۵۸

۳. اختلاف قطع شده و گردشده‌ی عدد $\frac{۴۸}{۲۳}$ با تقریب کم‌تر از ۰٫۰۱ کدام است؟ (آزمون ورودی)

۱) صفر ۲) ۰٫۰۱ ۳) ۰٫۰۰۱ ۴) ۰٫۰۲

۴. پاسخ عبارت $۴\frac{۱}{۱۱} + ۶\frac{۱۷}{۱۸} - ۵\frac{۲}{۱۹}$ با تقریب، در کدام گزینه آمده است؟

۱) ۵ ۲) ۶ ۳) ۷ ۴) ۸

۵. عدد ۹۶٫۸۶ را چگونه تقریب بزنیم تا حاصل کم‌تر از ۹۶٫۸ باشد؟ (اصفهان، کهگیلویه و بویراحمد)

۱) کم‌تر از ۰٫۱ به روش قطع کردن ۲) کم‌تر از ۰٫۱ به روش گرد کردن

۳) کم‌تر از ۱ به روش گرد کردن ۴) کم‌تر از ۱ به روش قطع کردن

۶. جمعیت یک شهر یک میلیون و دویست هزار نفر اعلام شده است. در این اعلام به روش قطع کردن از چه تقریبی استفاده شده است؟

۱) کمتر از ۱۰۰۰ ۲) کمتر از ۱۰۰۰۰ ۳) کمتر از ۱۰۰۰۰۰ ۴) کمتر از ۱۰۰۰۰۰۰

۷. چند عدد طبیعی می‌تواند با تقریب کم‌تر از ۱۰ به روش قطع کردن، برابر ۳۵۰ شود؟ (آزمون جامع اصفهان)

۱) ۱ ۲) ۲ ۳) ۹ ۴) ۱۰

MASOUD BIGDELI
@Mathmovie6 Bigbest23 @Mathmovie6

تاریخ: / /

پایه:

نام و نام خانوادگی:

۸. اگر در عبارت زیر، اعداد را با تقریب کم‌تر از ۱ گرد کرده و سپس حاصل عبارت را به دست بیاوریم، برابر با کدام گزینه خواهد بود؟

$$۲٫۷ + (۴٫۴ \div (۴٫۸ - ۱٫۵)) \times (۷٫۵ + ۳۴٫۰۲) =$$

۱) ۵۱ ۲) ۵۹ ۳) ۴۶۴ ۴) ۲۸۲

۹. اگر $۰٫۳۳۳۳ = \frac{۱}{۳}$ باشد، $\frac{۱}{۳۰}$ کدام است؟

۱) ۰٫۰۳۳۳ ۲) ۰٫۰۰۳۳ ۳) ۰٫۳۰۳۰ ۴) ۳٫۳۳۳

۱۰. عدد ۶۳ را به نسبت $\frac{۱}{۲}$ به $\frac{۲}{۳}$ تقسیم کرده‌ایم. اگر عدد کوچک‌تر را با تقریب کم‌تر از ۱۰ گرد کنیم، چه عددی به‌دست می‌آید؟

۱) ۲۵ ۲) ۳۰ ۳) ۳۵ ۴) ۴۰

۱۱. اختلاف قطع‌شده و گردشده‌ی عبارت زیر، با تقریب کم‌تر از ۰٫۱ چند است؟ (مرکزی)

$$۷٫۷۵ \times ۴٫۵ + ۳٫۲۸ = ?$$

۱) ۱ ۲) ۰٫۲ ۳) ۰٫۱ ۴) ۳

۱۲. عبارت زیر را با رعایت ترتیب عملیات محاسبه کرده‌ایم و سپس حاصل را با تقریب کم‌تر از ۰٫۱ گرد کرده‌ایم، حاصل کدام گزینه می‌باشد؟ (یزد، کرمان، کهگیلویه و بویراحمد)

$$۲٫۲ + ۸۴ \div ۶ \times ۰٫۰۷ - ۰٫۱۴ \div ۲ \times ۷$$

۱) ۲٫۷ ۲) ۲٫۶ ۳) ۳ ۴) ۳٫۶

۱۳. عدد ۹۸٫۸۶ را چگونه تقریب بزنیم تا ۹۸٫۸ به‌دست آید؟

۱) کم‌تر از ۰٫۱ به روش قطع کردن
۲) کم‌تر از ۰٫۱ به روش گرد کردن
۳) کم‌تر از ۱ به روش گرد کردن
۴) کم‌تر از ۱ به روش قطع کردن

کانال تخصصی پژوهشان ششم تا نهم استاد مسعود بیگدلی
@Bigbest23
MASOUD BIGDELI
@Mathmovie6 Bigbest23 @Mathmovie6

تاریخ: / /

پایه:

نام و نام خانوادگی:

۱۴. یک سیم به طول ۱۲٫۸۴ متر را می‌خواهیم با دوازده برش به قطعه‌های مساوی تقسیم کنیم با تقریب کم‌تر از ۰٫۰۱ و به روش گرد کردن طول هر قطعه کدام است؟

۱) ۰٫۹۸ ۲) ۰٫۹۷ ۳) ۰٫۹۹ ۴) ۱

۱۵. وزن یک ماهی صید شده از خلیج فارس که با تقریب کم‌تر از ۱۰ گرد شده، ۱۵۰ کیلوگرم گزارش شده است. کدام گزینه می‌تواند وزن واقعی این ماهی را نشان دهد؟ (استان خراسان)

۱) ۱۴۴ ۲) ۱۴۸ ۳) ۱۵۶ ۴) ۱۵۸

کانال تخصصی تیزهوشان ششم تا نهم استاد مسعود بیگدلی
@Bigbest23

تاریخ: / /

پایه:

نام و نام خانوادگی:

پاسخنامه کلیدی

۱. ۱۳	۲. ۱۰	۴. ۷	۲. ۴	۴. ۱
۳. ۱۴	۳. ۱۱	۲. ۸	۴. ۵	۴. ۲
۲. ۱۵	۱. ۱۲	۱. ۹	۳. ۶	۲. ۳

کانال تخصصی تیزهوشان ششم تا نهم استاد مسعود بیگدلی
@Bigbest23

آکادمی آموزشی تیزلاین

با حضور اساتید برگزیده ی کشوری تیزهوشان و کنکور

مجری همایش کلاس و آزمون در سراسر کشور

برنامه کلاس های دوره ابتدایی آکادمی تیزلاین

ششم

دکتر قربانی
ترم دو دوره سالانه
علوم تیزهوشان
از ۱ بهمن ، چهارشنبه ها
۱۸:۱۵ – ۱۹:۳۰
۱۲ جلسه
۳۵۰.۰۰۰

استاد مسعود بیگدلی
ترم دو دوره سالانه
هوش و خلاقیت
از ۲۹ دی ، دوشنبه ها
۲۰:۰۰ – ۲۱:۱۵
۱۲ جلسه
۳۵۰.۰۰۰

ششم

استاد مسعود بیگدلی
ترم دو دوره سالانه
ریاضی تیزهوشان
از ۲۹ دی ، دوشنبه ها
۱۶:۳۰ تا ۱۷:۴۵
۱۲ جلسه
۳۵۰.۰۰۰

پنجم

استاد وحید گوران
ترم دو دوره سالانه
ریاضی پیشرفت
از ۲۸ دی ، یک شنبه ها
۱۸:۱۵ – ۱۹:۳۰
۱۲ جلسه
۳۵۰.۰۰۰

ششم

استاد حسن ربانی
دوره سالانه
فارسی تیزهوشان
از ۱ آذر، شنبه ها
۲۰:۰۰ – ۲۱:۱۵
۱۵ جلسه
۴۵۰.۰۰۰

چهارم

استاد وحید گوران
ترم دو دوره سالانه
ریاضی پیشرفت
از ۲۸ دی ، یک شنبه ها
۱۶:۳۰ – ۱۷:۴۵
۱۲ جلسه
۳۵۰.۰۰۰

استاد پیمان لایق
ترم دو دوره سالانه
ساینس (علوم به لاتین)
از ۲۹ دی ، دو شنبه ها
۲۰:۰۰ – ۲۱:۱۵
۱۲ جلسه: ۳۵۰.۰۰۰
ظرفیت: ۱۵ نفر

استاد سعید موساوند
زبان انگلیسی، ترم زمستان
سه شنبه ها از ۳۰ دی
۲۰:۰۰ – ۲۱:۱۵
جمعه ها از ۳ بهمن
۱۶:۳۰ – ۱۷:۴۵
۲۰:۰۰ – ۲۱:۱۵
۱۰ جلسه: ۴۰۰.۰۰۰
ظرفیت هر گروه: ۱۰ نفر

تیزلاینی_شو

آزمون های آکادمی تیزلاین
شبیه ساز ترین آزمون تیزهوشان

- چهارم: ۵ + ۱ مرحله
- پنجم: ۸ + ۱ مرحله
- ششم: ۱۰ + ۱ مرحله
- هفتم: ۶ + ۱ مرحله
- هشتم: ۶ + ۱ مرحله
- نهم: ۱۰ + ۱ مرحله
- دهم: ۷ + ۱ مرحله

چهارم تا دهم

با طراحی اساتید برجسته تیزهوشان کشور
استاد مسعود بیگدلی، استاد فرزاد تندرو، استاد میثم بهرامی
دکتر میثم کوهگرد، استاد مهدی مهدی زاده، دکتر قربانی و...

آنلاین و حضوری در نمایندگی ها

تیزلاینی_شو

ثبت نام در سایت رسمی آکادمی تیزلاین

www.Tizline.ir ۰۲۱ ۴۴۱۳ ۶۹۷۵ ۰۹۳۳ ۳۸۴ ۰۲۰۲

آکادمی آموزشی تیزلاین

با حضور اساتید برگزیده ی کشوری تیزهوشان و کنکور

مجری همایش کلاس و آزمون در سراسر کشور

برنامه کلاس های آکادمی تیزلاین : پایه هفتم

استاد مسعود بیگدلی
ترم دو دوره سالانه
ریاضی تیزهوشان هفتم
از ۲۹ دی، دوشنبه ها
۱۸:۱۵ – ۱۹:۳۰
۱۲ جلسه
۳۵۰.۰۰۰

استاد مسعود بیگدلی
ترم دو دوره سالانه
هوش و استعداد تحلیلی
از ۲ بهمن، پنج شنبه ها
۲۰:۰۰ – ۲۱:۱۵
۱۲ جلسه
۳۵۰.۰۰۰

دکتر قربانی
ترم دو دوره سالانه
علوم تیزهوشان هفتم
از ۱ بهمن، چهارشنبه ها
۲۰:۰۰ – ۲۱:۱۵
۱۲ جلسه
۳۵۰.۰۰۰

استاد مجید غلامی
دوره سالانه
از ۲۹ دی، دوشنبه ها
۲۰:۰۰ – ۲۱:۱۵
۱۰ جلسه
۳۰۰.۰۰۰

استاد پیمان لایق
از ۲۹ دی
ساینس (علوم به لاتین)
دوشنبه ها
۲۰:۰۰ – ۲۱:۱۵
۱۲ جلسه
۳۵۰.۰۰۰

استاد سعید موسی وند
زبان انگلیسی
جمعه ها از ۳ بهمن
۱۶:۳۰ – ۱۷:۴۵
۲۰:۰۰ – ۲۱:۱۵
سه شنبه ها از ۳۰ دی
۲۰:۰۰ – ۲۱:۱۵
۱۰ جلسه
۴۰۰.۰۰۰

دکتر کاظم غریبی
دوره سالانه
فارسی تیزهوشان هفتم
از ۱ آذر ، شنبه ها
۲۰:۰۰ – ۲۱:۱۵
۱۵ جلسه
۴۵۰.۰۰۰

استاد بهزاد اسداله
استاد حسین حسین زاده
المپیاد ریاضی
از ۲ آذر ، یک شنبه ها
۲۰:۰۰ – ۲۱:۱۵
۱۵ جلسه
۴۵۰.۰۰۰

دکتر میثم کوهگرد
المپیاد فیزیک
از ۶ آذر
پنج شنبه ها
۲۰:۰۰ – ۲۱:۱۵
۱۵ جلسه
۴۵۰.۰۰۰

دکتر قربانی
المپیاد زیست شناسی
از ۴ آذر
سه شنبه ها
۱۸:۱۵ – ۱۹:۳۰
۱۵ جلسه
۴۵۰.۰۰۰

ثبت نام در سایت رسمی آکادمی تیزلاین
www.Tizline.ir

تیزلاینی _ شو

دوره سالانه شامل دو ترم ۱۲ جلسه ای با ویدیو قابل دانلود و جزوه قابل پرینت است .

دوره زبان فارسی تیزهوشان به صورت سالانه ۱۵ جلسه است .

آنلاین

۰۲۱ ۴۴۱۳ ۶۹۷۵ ۰۹۳۳ ۳۸۴ ۰۲۰۲ ۵۰۰۰۲۶۹۱۳۲۴

mathmovie6 Tizline.ir

www.Tizline.ir @Bigbest23 ۰۹۳۳ ۳۸۴ ۰۲۰۲ ۵۰۰۰۲۶۹۱۳۲۴ ۰۲۱ ۴۴۱۳ ۶۹۷۵

مجری همایش کلاس و آزمون در سراسر کشور

با حضور اساتید برگزیده ی کشوری تیزهوشان و کنکور

برنامه کلاس های آکادمی تیزلاین : پایه هشتم

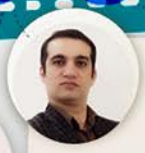

استاد میثم بهرامی جویا
ترم دو دوره سالانه
ریاضی تیزهوشان هشتم
از ۱ بهمن، چهارشنبه ها
۲۰:۰۰ – ۲۱:۱۵
۱۲ جلسه
۳۵۰.۰۰۰

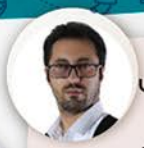

استادمسعودبیگدلی
ترم دو دوره سالانه
هوش و استعداد تحلیلی
از ۲ بهمن، پنجشنبه ها
۲۰:۰۰ – ۲۱:۱۵
۱۲ جلسه
۳۵۰.۰۰۰

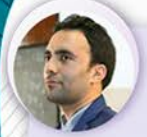

دکتـــر قربانی
ترم دو دوره سالانه
علوم تیزهوشان هشتم
از ۲۸ دی، یک شنبه ها
۱۸:۱۵ – ۱۹:۳۰
۱۲ جلسه
۳۵۰.۰۰۰

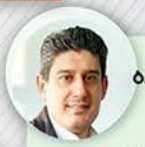

استاد مهدی مهدی زاده
دوره سالانه
فارسی تیزهوشان هشتم
از ۱ آذر ، شنبه ها
۱۸:۱۵ – ۱۹:۳۰
۱۵ جلسه
۴۵۰.۰۰۰

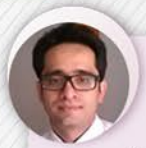

استاد پیمان لایق
از۲۹ دی
ساینس (علوم به لاتین)
دو شنبه ها
۲۰:۰۰ – ۲۱:۱۵
۱۲ جلسه
۳۵۰.۰۰۰

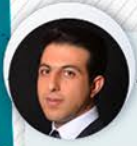

استاد سعید موساوند
زبان انگلیسی
جمعه ها از ۳ بهمن
۱۶:۳۰ – ۱۷:۴۵
۲۰:۰۰ – ۲۱:۱۵
سه شنبه ها از۳۰ دی
۲۰:۰۰ – ۲۱:۱۵
۱۰ جلسه
۴۰۰.۰۰۰

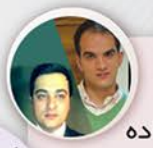

استاد بهزاد اسداله
استاد حسین حسین زاده
المپیاد ریاضی
از ۲ آذر، یک شنبه ها
۲۰:۰۰ – ۲۱:۱۵
۱۵ جلسه
۴۵۰.۰۰۰

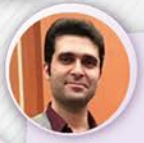

دکتر میثم کوهگرد
المپیادفیزیک
از ۶ آذر
پنج شنبه ها
۲۰:۰۰ – ۲۱:۱۵
۱۵ جلسه
۴۵۰.۰۰۰

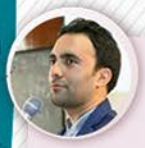

دکتـــر قربانی
المپیاد زیست شناسی
از ۴ آذر
سه شنبه ها
۱۸:۱۵ – ۱۹:۳۰
۱۵ جلسه
۴۵۰.۰۰۰

ثبت نام در سایت رسمی آکادمی تیزلاین
www.Tizline.ir
#تیزلاینی_شو

دوره سالانه شامل دو ترم ۱۲ جلسه ای با ویدیو قابل دانلود و جزوه قابل پرینت است .
دوره زبان فارسی تیزهوشان به صورت سالانه ۱۵ جلسه است .

آنلاین

۰۲۱ ۴۴۱۳ ۶۹۷۵ ۰۹۳۳ ۳۸۴ ۰۲۰۲ ۵۰۰۰۲۶۹۱۳۲۴

آکادمی آموزشی تیزلاین

برنامه کلاس های آکادمی تیزلاین : پایه نهم

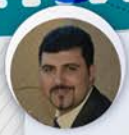

استاد فرزاد تندرو
ترم دو دوره سالانه
ریاضی تیزهوشان نهم
از ۱ بهمن، چهارشنبه ها
۲۰:۰۰ – ۲۱:۱۵
۱۲ جلسه
۳۵۰.۰۰۰

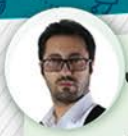

استاد مسعود بیگدلی
ترم دو دوره سالانه
هوش و استعداد تحلیلی
از ۲ بهمن، پنجشنبه ها
۲۰:۰۰ – ۲۱:۱۵
۱۲ جلسه
۳۵۰.۰۰۰

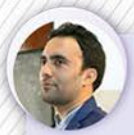

دکتر قربانی
ترم دو دوره سالانه
علوم تیزهوشان نهم
از ۲۸ دی، یک شنبه ها
۲۰:۰۰ – ۲۱:۱۵
۱۲ جلسه
۳۵۰.۰۰۰

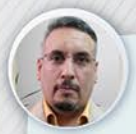

استاد مجید غلامی
دوره سالانه
از ۲۹ دی، دوشنبه ها
۲۰:۰۰ – ۲۱:۱۵
۱۰ جلسه
۳۰۰.۰۰۰

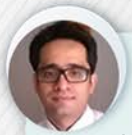

استاد پیمان لایق
از ۲۹ دی
ساینس (علوم به لاتین)
دوشنبه ها
۲۰:۰۰ – ۲۱:۱۵
۱۲ جلسه
۳۵۰.۰۰۰

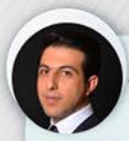

استاد سعید موساوند
زبان انگلیسی
جمعه ها از ۳ بهمن
۱۶:۳۰ – ۱۷:۴۵
۲۰:۰۰ – ۲۱:۱۵
سه شنبه ها از ۳۰ دی
۲۰:۰۰ – ۲۱:۱۵
۱۰ جلسه
۴۰۰.۰۰۰

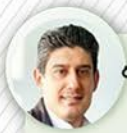

استاد مهدی مهدی زاده
دوره سالانه
فارسی تیزهوشان نهم
از ۱ آذر ، شنبه ها
۲۰:۰۰ – ۲۱:۱۵
۱۵ جلسه
۴۵۰.۰۰۰

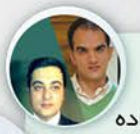

استاد بهزاد اسداله
استاد حسین حسین زاده
المپیاد ریاضی
از ۲ آذر، یک شنبه ها
۲۰:۰۰ – ۲۱:۱۵
۱۵ جلسه
۴۵۰.۰۰۰

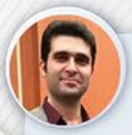

دکتر میثم کوهگرد
المپیاد فیزیک
از ۶ آذر
پنج شنبه ها
۲۰:۰۰ – ۲۱:۱۵
۱۵ جلسه
۴۵۰.۰۰۰

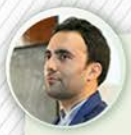

دکتر قربانی
المپیاد زیست شناسی
از ۴ آذر
سه شنبه ها
۱۸:۱۵ – ۱۹:۳۰
۱۵ جلسه
۴۵۰.۰۰۰

ثبت نام در سایت رسمی آکادمی تیزلاین
www.Tizline.ir
#تیزلاینی_شو

دوره سالانه شامل دو ترم ۱۲ جلسه ای با ویدیو قابل دانلود و جزوه قابل پرینت است .
دوره زبان فارسی تیزهوشان به صورت سالانه ۱۵ جلسه است .

آنلاین

۰۲۱ ۴۴۱۳ ۶۹۷۵ ۰۹۳۳ ۳۸۴ ۰۲۰۲ ۵۰۰۰۲۶۹۱۳۲۴

با حضور اساتید برگزیده ی کشوری تیزهوشان و کنکور

مجری همایش کلاس و آزمون در سراسر کشور

mathmovie6 Tizline.ir

www.Tizline.ir @Bigbest23 ۰۹۳۳ ۳۸۴ ۰۲۰۲ ۵۰۰۰۲۶۹۱۳۲۴ ۰۲۱ ۴۴۱۳ ۶۹۷۵

مجری همایش کلاس و آزمون در سراسر کشور

با حضور اساتید برگزیده ی کشوری تیزهوشان و کنکور

برنامه کلاس های آکادمی تیزلاین:

پایه دهم

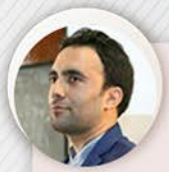

دکتر قربانی
ترم دو دوره سالانه
شیمی پیشرفته دهم
از ۲۷ دی، شنبه ها
۲۰:۰۰ – ۲۱:۱۵
۱۲ جلسه
۳۵۰.۰۰۰

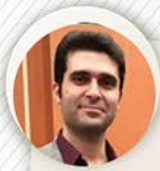

دکتر میثم کوهگرد
ترم دو دوره سالانه
فیزیک پیشرفته دهم
از ۲۹ دی ، دوشنبه ها
۲۰:۰۰ – ۲۱:۱۵
۱۲ جلسه
۳۵۰.۰۰۰

#تیزلاینی_شو

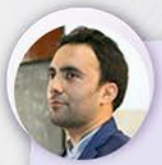

دکتر قربانی
ترم دو دوره سالانه
زیست شناسی پیشرفته دهم
از ۳۰ دی، سه شنبه ها
۲۰:۰۰ – ۲۱:۱۵
۱۲ جلسه
۳۵۰.۰۰۰

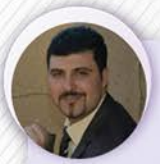

استاد فرزاد تندرو
ترم دو دوره سالانه
ریاضی پیشرفته دهم
از ۱ بهمن، چهار شنبه ها
۱۸:۱۵ – ۱۹:۳۰
۱۲ جلسه
۳۵۰.۰۰۰

ثبت نام در سایت رسمی آکادمی تیزلاین

www.Tizline.ir

دوره سالانه شامل دو ترم ۱۲ جلسه ای با ویدیو قابل دانلود و جزوه قابل پرینت است .

۰۲۱ ۴۴۱۳ ۶۹۷۵ ۰۹۳۳ ۳۸۴ ۰۲۰۲ ۵۰۰۰۲۶۹۱۳۲۴