آکادمی آنلاین تیز لاین

قوی ترین پلتفرم آموزشی تیزهوشان

- برگزار کننده کلاس های آنلاین و حضوری تیزهوشان و المپیاد از پایه چهارم تا دوازدهم
- آزمون های آنلاین و حضوری
- مشاوره تخصصی

با اسکن QR کد روبرو وارد صفحه اینستاگرام آکادمی تیزلاین شو و از محتواهای آموزشی رایگان لذت ببر

TIZLINE.IR

برای ورود به صفحه اصلی سایت آکادمی تیزلاین کلیک کنید

برای دانلود دفترچه آزمون های مختلف برای هر پایه کلیک کنید

برای مطالعه مقالات بروز آکادمی تیزلاین کلیک کنید

www.Tizline.ir ۰۲۱ ۴۴۱۳ ۶۹۷۵ ۰۹۳۳ ۳۸۴ ۰۲۰۲ ۵۰۰۰۲۶۹۱۳۲۴

تاریخ: / /

پایه:

نام و نام خانوادگی:

۱. کدام رابطه درست است؟

۱) $(-۳)^۲ = -۳^۲$ ۲) $(-۱)^۳ > (-۱)^۲$ ۳) $(-\frac{۱}{۲})^۳ > -\frac{۱}{۲}$ ۴) $(\frac{۲}{۳})^۲ > \frac{۲}{۳}$

۲. نسبت مجذور به مکعب عدد a برابر است با:

۱) a ۲) ۱ ۳) $\frac{۱}{a}$ ۴) $\frac{۲}{۳}$

۳. حاصل عبارت $۷۵ \times ۳^۳ \times ۵^۲$ به‌صورت عدد توان‌دار کدام است؟

۱) $۱۵^۵$ ۲) $۱۵^۴$ ۳) $۴۵^۳$ ۴) $۷۵^۲$

۴. حاصل عبارت $-۴^۲ + ۵ \times ۲^۲ - ۶ \times ۱ - ۴$ برابر است با:

۱) ۲۴ ۲) ۲۶ ۳) -۶ ۴) $+۶$

۵. حاصل عبارت $۲^۵ \times ۵^۹ \times ۳^۵ \times ۶^۴$ کدام است؟

۱) ۲۵۶۷۶ ۲) $۱۵۰^{۲۴}$ ۳) $۳۰^۹$ ۴) $۶^{۲۰}$

۶. باتوجه به جدول زیر حاصل $\sqrt{۳۴}$ کدام گزینه است؟

عدد	۵٫۵	۵٫۶	۵٫۷	۵٫۸	۵٫۹	۶
مجذور	۳۰٫۲۵	۳۱٫۳۶	۳۲٫۴۹	۳۳٫۶۴	۳۴٫۸۱	۳۶

۱) ۵٫۷ ۲) ۵٫۸ ۳) ۵٫۹ ۴) ۵٫۹۹

۷. به جای □ کدام عدد را می‌توان نوشت؟

$۲^۵ \times ۶^{\square} \times ۳^۵ = ۶^{۱۲}$

۱) ۵ ۲) ۲ ۳) ۷ ۴) ۲۲

کانال تخصصی مدرسه‌ی ششم تا نهم استاد مسعود بیگدلی
@Bigbest23

تاریخ: / /

پایه:

نام و نام خانوادگی:

۸. کدام گزینه درست نیست؟

۱) جذر هیچ عدد طبیعی از خودش بزرگ‌تر نمی‌شود.

۲) عدد طبیعی وجود دارد که جذرش با خودش برابر است.

۳) جذر اعداد طبیعی از خودشان کوچک‌تر هستند.

۴) اعداد منفی جذر ندارند.

۹. حاصل عبارت $۴ + ۵^۲[(۸ \times ۱۰) - ۳^۴]$ کدام گزینه است؟

۱) -۲۱ ۲) ۲۹ ۳) -۲۹ ۴) ۲۱

۱۰. کدام یک از عبارت‌های زیر برابر $a^۳b^۲$ است؟

۱) $a \times a \times b \times b \times b$ ۲) $a \times b \times a \times a \times b$ ۳) $a + a \times a + b + b$ ۴) $a + a + a + b + b$

۱۱. اگر عدد x عددی بین صفر و یک باشد، کدام گزینه از همه کوچک‌تر است؟

۱) $x^۱$ ۲) $x^{۱۰}$ ۳) $x^{۱۰۰}$ ۴) $x^{۱۰۰۰}$

۱۲. حاصل $(۰/۲)^۳ \times (\frac{۱}{۵})^۵ \times \frac{۱}{۵^۴}$ کدام است؟

۱) $۰/۲^۴$ ۲) $(\frac{۱}{۵})^{۱۲}$ ۳) $(\frac{۲}{۵})^۶$ ۴) $۰/۲^{۱۱}$

۱۳. اگر $۳^x = ۱۰$ باشد حاصل عبارت $\frac{۳^{۲x+۱} + ۳^{۲x}}{۳^x}$ کدام گزینه است؟

۱) ۱۰۰ ۲) ۱۰ ۳) ۴۰۰ ۴) ۴۰

۱۴. عدد بعدی در الگوی $۱, ۸, ۲۷, ۶۴, ?$ کدام است؟

۱) ۱۲۸ ۲) ۱۲۵ ۳) ۱۲۱ ۴) ۱۰۰

۱۵. کدام یک از گزینه‌ها از بقیه بزرگ‌تر است؟

۱) $۸^۲$ ۲) $۲^۵$ ۳) $۴^۳$ ۴) $۳^۵$

کانال تخصصی مرتبه‌ی‌ان ششم تا نهم استاد مسعود بیگدلی
@Bigbest23

تاریخ: / /

پایه:

نام و نام خانوادگی:

پاسخنامه کلیدی

۱۳ .۴	۱۰ .۲	۷ .۳	۴ .۳	۱ .۳
۱۴ .۲	۱۱ .۴	۸ .۳	۵ .۳	۲ .۳
۱۵ .۴	۱۲ .۲	۹ .۱	۶ .۲	۳ .۲

کانال تخصصی تیزهوشان ششم تا نهم استاد مسعود بیگدلی
@Bigbest23

آکادمی آموزشی تیزلاین

با حضور اساتید برگزیده ی کشوری تیزهوشان و کنکور

مجری همایش کلاس و آزمون در سراسر کشور

برنامه کلاس های دوره ابتدایی آکادمی تیزلاین

ششم

دکتر قربانی
ترم دو دوره سالانه
علوم تیزهوشان
از ۱ بهمن ، چهارشنبه ها
۱۸:۱۵ – ۱۹:۳۰
۱۲ جلسه
۳۵۰.۰۰۰

استاد مسعود بیگدلی
ترم دو دوره سالانه
هوش و خلاقیت
از ۲۹ دی ، دوشنبه ها
۲۰:۰۰ – ۲۱:۱۵
۱۲ جلسه
۳۵۰.۰۰۰

ششم

استاد مسعود بیگدلی
ترم دو دوره سالانه
ریاضی تیزهوشان
از ۲۹ دی ، دوشنبه ها
۱۶:۳۰ تا ۱۷:۴۵
۱۲ جلسه
۳۵۰.۰۰۰

پنجم

استاد وحید گوران
ترم دو دوره سالانه
ریاضی پیشرفت
از ۲۸ دی ، یک شنبه ها
۱۸:۱۵ – ۱۹:۳۰
۱۲ جلسه
۳۵۰.۰۰۰

ششم

استاد حسن ربانی
دوره سالانه
فارسی تیزهوشان
از ۱ آذر، شنبه ها
۲۰:۰۰ – ۲۱:۱۵
۱۵ جلسه
۴۵۰.۰۰۰

چهارم

استاد وحید گوران
ترم دو دوره سالانه
ریاضی پیشرفت
از ۲۸ دی ، یک شنبه ها
۱۶:۳۰ – ۱۷:۴۵
۱۲ جلسه
۳۵۰.۰۰۰

استاد پیمان لایق
ترم دو دوره سالانه
ساینس (علوم به لاتین)
از ۲۹ دی ، دو شنبه ها
۲۰:۰۰ – ۲۱:۱۵
۱۲ جلسه: ۳۵۰.۰۰۰
ظرفیت: ۱۵ نفر

استاد سعید موساوند
زبان انگلیسی، ترم زمستان
سه شنبه ها از ۳۰ دی
۲۰:۰۰ – ۲۱:۱۵
جمعه ها از ۳ بهمن
۱۶:۳۰ – ۱۷:۴۵
۲۰:۰۰ – ۲۱:۱۵
۱۰ جلسه: ۴۰۰.۰۰۰
ظرفیت هر گروه: ۱۰ نفر

تیزلاینی_شو

آزمون های آکادمی تیزلاین
شبیه ساز ترین آزمون تیزهوشان

- چهارم: ۵ + ۱ مرحله
- پنجم: ۸ + ۱ مرحله
- ششم: ۱۰ + ۱ مرحله
- هفتم: ۶ + ۱ مرحله
- هشتم: ۶ + ۱ مرحله
- نهم: ۱۰ + ۱ مرحله
- دهم: ۷ + ۱ مرحله

چهارم تا دهم

با طراحی اساتید برجسته تیزهوشان کشور
استاد مسعود بیگدلی، استاد فرزاد تندرو، استاد میثم بهرامی
دکتر میثم کوهگرد، استاد مهدی مهدی زاده، دکتر قربانی و...

آنلاین و حضوری در نمایندگی ها

تیزلاینی_شو

ثبت نام در سایت رسمی آکادمی تیزلاین

www.Tizline.ir ۰۲۱ ۴۴۱۳ ۶۹۷۵ ۰۹۳۳ ۳۸۴ ۰۲۰۲

آکادمی آموزشی تیزلاین

با حضور اساتید برگزیده ی کشوری تیزهوشان و کنکور

مجری همایش کلاس و آزمون در سراسر کشور

برنامه کلاس های آکادمی تیزلاین : پایه هفتم

استاد مسعود بیگدلی
ترم دو دوره سالانه
ریاضی تیزهوشان هفتم
از ۲۹ دی، دوشنبه ها
۱۸:۱۵ – ۱۹:۳۰
۱۲ جلسه
۳۵۰.۰۰۰

استاد مسعود بیگدلی
ترم دو دوره سالانه
هوش و استعداد تحلیلی
از ۲ بهمن، پنج شنبه ها
۲۰:۰۰ – ۲۱:۱۵
۱۲ جلسه
۳۵۰.۰۰۰

دکتر قربانی
ترم دو دوره سالانه
علوم تیزهوشان هفتم
از ۱ بهمن، چهارشنبه ها
۲۰:۰۰ – ۲۱:۱۵
۱۲ جلسه
۳۵۰.۰۰۰

استاد مجید غلامی
دوره سالانه
از ۲۹ دی، دوشنبه ها
۲۰:۰۰ – ۲۱:۱۵
۱۰ جلسه
۳۰۰.۰۰۰

استاد پیمان لایق
از ۲۹ دی
ساینس (علوم به لاتین)
دوشنبه ها
۲۰:۰۰ – ۲۱:۱۵
۱۲ جلسه
۳۵۰.۰۰۰

استاد سعید موسی وند
زبان انگلیسی
جمعه ها از ۳ بهمن
۱۶:۳۰ – ۱۷:۴۵
۲۰:۰۰ – ۲۱:۱۵
سه شنبه ها از ۳۰ دی
۲۰:۰۰ – ۲۱:۱۵
۱۰ جلسه
۴۰۰.۰۰۰

دکتر کاظم غریبی
دوره سالانه
فارسی تیزهوشان هفتم
از ۱ آذر ، شنبه ها
۲۰:۰۰ – ۲۱:۱۵
۱۵ جلسه
۴۵۰.۰۰۰

استاد بهزاد اسداله
استاد حسین حسین زاده
المپیاد ریاضی
از ۲ آذر ، یک شنبه ها
۲۰:۰۰ – ۲۱:۱۵
۱۵ جلسه
۴۵۰.۰۰۰

دکتر میثم کوهگرد
المپیاد فیزیک
از ۶ آذر
پنج شنبه ها
۲۰:۰۰ – ۲۱:۱۵
۱۵ جلسه
۴۵۰.۰۰۰

دکتر قربانی
المپیاد زیست شناسی
از ۴ آذر
سه شنبه ها
۱۸:۱۵ – ۱۹:۳۰
۱۵ جلسه
۴۵۰.۰۰۰

ثبت نام در سایت رسمی آکادمی تیزلاین
www.Tizline.ir

تیزلاینی _ شو

دوره سالانه شامل دو ترم ۱۲ جلسه ای با ویدیو قابل دانلود و جزوه قابل پرینت است .

دوره زبان فارسی تیزهوشان به صورت سالانه ۱۵ جلسه است .

آنلاین

۰۲۱ ۴۴۱۳ ۶۹۷۵ ۰۹۳۳ ۳۸۴ ۰۲۰۲ ۵۰۰۰۲۶۹۱۳۲۴

mathmovie6 Tizline.ir

www.Tizline.ir @Bigbest23 ۰۹۳۳ ۳۸۴ ۰۲۰۲ ۵۰۰۰۲۶۹۱۳۲۴ ۰۲۱ ۴۴۱۳ ۶۹۷۵

مجری همایش کلاس و آزمون در سراسر کشور

با حضور اساتید برگزیده ی کشوری تیزهوشان و کنکور

برنامه کلاس های آکادمی تیزلاین : پایه هشتم

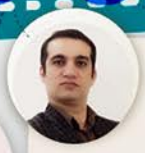

استاد میثم بهرامی جویا
ترم دو دوره سالانه
ریاضی تیزهوشان هشتم
از ۱ بهمن، چهارشنبه ها
۲۰:۰۰ – ۲۱:۱۵
۱۲ جلسه
۳۵۰.۰۰۰

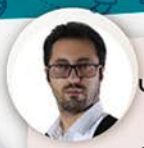

استادمسعودبیگدلی
ترم دو دوره سالانه
هوش و استعداد تحلیلی
از ۲ بهمن، پنجشنبه ها
۲۰:۰۰ – ۲۱:۱۵
۱۲ جلسه
۳۵۰.۰۰۰

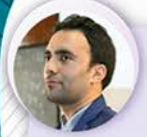

دکتـــر قربانی
ترم دو دوره سالانه
علوم تیزهوشان هشتم
از ۲۸ دی، یک شنبه ها
۱۸:۱۵ – ۱۹:۳۰
۱۲ جلسه
۳۵۰.۰۰۰

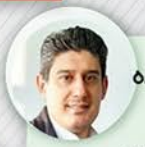

استاد مهدی مهدی زاده
دوره سالانه
فارسی تیزهوشان هشتم
از ۱ آذر ، شنبه ها
۱۸:۱۵ – ۱۹:۳۰
۱۵ جلسه
۴۵۰.۰۰۰

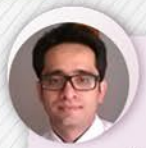

استاد پیمان لایق
از۲۹ دی
ساینس (علوم به لاتین)
دو شنبه ها
۲۰:۰۰ – ۲۱:۱۵
۱۲ جلسه
۳۵۰.۰۰۰

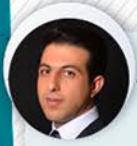

استاد سعید موساوند
زبان انگلیسی
جمعه ها از ۳ بهمن
۱۶:۳۰ – ۱۷:۴۵
۲۰:۰۰ – ۲۱:۱۵
سه شنبه ها از۳۰ دی
۲۰:۰۰ – ۲۱:۱۵
۱۰ جلسه
۴۰۰.۰۰۰

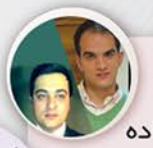

استاد بهزاد اسداله
استاد حسین حسین زاده
المپیاد ریاضی
از ۲ آذر، یک شنبه ها
۲۰:۰۰ – ۲۱:۱۵
۱۵ جلسه
۴۵۰.۰۰۰

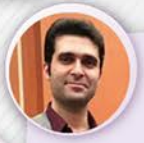

دکتر میثم کوهگرد
المپیادفیزیک
از ۶ آذر
پنج شنبه ها
۲۰:۰۰ – ۲۱:۱۵
۱۵ جلسه
۴۵۰.۰۰۰

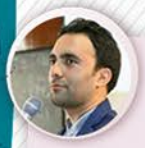

دکتـــر قربانی
المپیاد زیست شناسی
از ۴ آذر
سه شنبه ها
۱۸:۱۵ – ۱۹:۳۰
۱۵ جلسه
۴۵۰.۰۰۰

ثبت نام در سایت رسمی آکادمی تیزلاین
www.Tizline.ir
#تیزلاینی_شو

دوره سالانه شامل دو ترم ۱۲ جلسه ای با ویدیو قابل دانلود و جزوه قابل پرینت است .
دوره زبان فارسی تیزهوشان به صورت سالانه ۱۵ جلسه است .

آنلاین

۰۲۱ ۴۴۱۳ ۶۹۷۵ ۰۹۳۳ ۳۸۴ ۰۲۰۲ ۵۰۰۰۲۶۹۱۳۲۴

آکادمی آموزشی تیزلاین

برنامه کلاس های آکادمی تیزلاین : پایه نهم

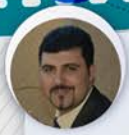

استاد فرزاد تندرو
ترم دو دوره سالانه
ریاضی تیزهوشان نهم
از ۱ بهمن، چهارشنبه ها
۲۰:۰۰ – ۲۱:۱۵
۱۲ جلسه
۳۵۰.۰۰۰

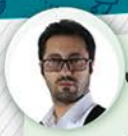

استاد مسعود بیگدلی
ترم دو دوره سالانه
هوش و استعداد تحلیلی
از ۲ بهمن، پنجشنبه ها
۲۰:۰۰ – ۲۱:۱۵
۱۲ جلسه
۳۵۰.۰۰۰

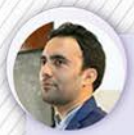

دکتر قربانی
ترم دو دوره سالانه
علوم تیزهوشان نهم
از ۲۸ دی، یک شنبه ها
۲۰:۰۰ – ۲۱:۱۵
۱۲ جلسه
۳۵۰.۰۰۰

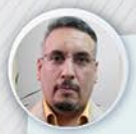

استاد مجید غلامی
دوره سالانه
از ۲۹ دی، دوشنبه ها
۲۰:۰۰ – ۲۱:۱۵
۱۰ جلسه
۳۰۰.۰۰۰

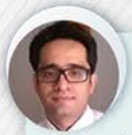

استاد پیمان لایق
از ۲۹ دی
ساینس (علوم به لاتین)
دوشنبه ها
۲۰:۰۰ – ۲۱:۱۵
۱۲ جلسه
۳۵۰.۰۰۰

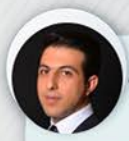

استاد سعید موساوند
زبان انگلیسی
جمعه ها از ۳ بهمن
۱۶:۳۰ – ۱۷:۴۵
۲۰:۰۰ – ۲۱:۱۵
سه شنبه ها از ۳۰ دی
۲۰:۰۰ – ۲۱:۱۵
۱۰ جلسه
۴۰۰.۰۰۰

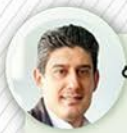

استاد مهدی مهدی زاده
دوره سالانه
فارسی تیزهوشان نهم
از ۱ آذر ، شنبه ها
۲۰:۰۰ – ۲۱:۱۵
۱۵ جلسه
۴۵۰.۰۰۰

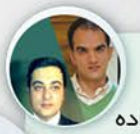

استاد بهزاد اسداله
استاد حسین حسین زاده
المپیاد ریاضی
از ۲ آذر، یک شنبه ها
۲۰:۰۰ – ۲۱:۱۵
۱۵ جلسه
۴۵۰.۰۰۰

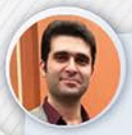

دکتر میثم کوهگرد
المپیاد فیزیک
از ۶ آذر
پنج شنبه ها
۲۰:۰۰ – ۲۱:۱۵
۱۵ جلسه
۴۵۰.۰۰۰

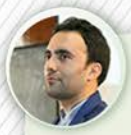

دکتر قربانی
المپیاد زیست شناسی
از ۴ آذر
سه شنبه ها
۱۸:۱۵ – ۱۹:۳۰
۱۵ جلسه
۴۵۰.۰۰۰

ثبت نام در سایت رسمی آکادمی تیزلاین
www.Tizline.ir
#تیزلاینی_شو

دوره سالانه شامل دو ترم ۱۲ جلسه ای با ویدیو قابل دانلود و جزوه قابل پرینت است .
دوره زبان فارسی تیزهوشان به صورت سالانه ۱۵ جلسه است .

آنلاین

۰۲۱ ۴۴۱۳ ۶۹۷۵ ۰۹۳۳ ۳۸۴ ۰۲۰۲ ۵۰۰۰۲۶۹۱۳۲۴

با حضور اساتید برگزیده ی کشوری تیزهوشان و کنکور

مجری همایش کلاس و آزمون در سراسر کشور

mathmovie6 Tizline.ir

www.Tizline.ir @Bigbest23 ۰۹۳۳ ۳۸۴ ۰۲۰۲ ۵۰۰۰۲۶۹۱۳۲۴ ۰۲۱ ۴۴۱۳ ۶۹۷۵

مجری همایش کلاس و آزمون در سراسر کشور

با حضور اساتید برگزیده ی کشوری تیزهوشان و کنکور

برنامه کلاس های آکادمی تیزلاین:

پایه دهم

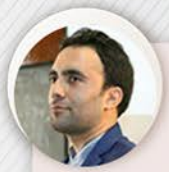

دکتر قربانی
ترم دو دوره سالانه
شیمی پیشرفته دهم
از ۲۷ دی، شنبه ها
۲۰:۰۰ – ۲۱:۱۵
۱۲ جلسه
۳۵۰.۰۰۰

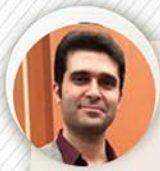

دکتر میثم کوهگرد
ترم دو دوره سالانه
فیزیک پیشرفته دهم
از ۲۹ دی ، دوشنبه ها
۲۰:۰۰ – ۲۱:۱۵
۱۲ جلسه
۳۵۰.۰۰۰

#تیزلاینی_شو

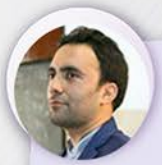

دکتر قربانی
ترم دو دوره سالانه
زیست شناسی پیشرفته دهم
از ۳۰ دی، سه شنبه ها
۲۰:۰۰ – ۲۱:۱۵
۱۲ جلسه
۳۵۰.۰۰۰

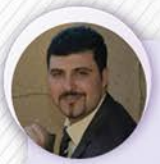

استاد فرزاد تندرو
ترم دو دوره سالانه
ریاضی پیشرفته دهم
از ۱ بهمن، چهار شنبه ها
۱۸:۱۵ – ۱۹:۳۰
۱۲ جلسه
۳۵۰.۰۰۰

ثبت نام در سایت رسمی آکادمی تیزلاین

www.Tizline.ir

دوره سالانه شامل دو ترم ۱۲ جلسه ای با ویدیو قابل دانلود و جزوه قابل پرینت است .

۰۲۱ ۴۴۱۳ ۶۹۷۵ ۰۹۳۳ ۳۸۴ ۰۲۰۲ ۵۰۰۰۲۶۹۱۳۲۴