آکادمی آنلاین تیز لاین

قوی ترین پلتفرم آموزشی تیزهوشان

- برگزار کننده کلاس های آنلاین و حضوری تیزهوشان و المپیاد از پایه چهارم تا دوازدهم
- آزمون های آنلاین و حضوری
- مشاوره تخصصی

با اسکن QR کد روبرو وارد صفحه اینستاگرام آکادمی تیزلاین شو و از محتواهای آموزشی رایگان لذت ببر

TIZLINE.IR

برای ورود به صفحه اصلی سایت آکادمی تیزلاین کلیک کنید

برای دانلود دفترچه آزمون های مختلف برای هر پایه کلیک کنید

برای مطالعه مقالات بروز آکادمی تیزلاین کلیک کنید

www.Tizline.ir ۰۲۱ ۴۴۱۳ ۶۹۷۵ ۰۹۳۳ ۳۸۴ ۰۲۰۲ ۵۰۰۰۲۶۹۱۳۲۴

آکادمی آموزشی تیزلاین

مجری همایش کلاس و آزمون در سراسر کشور

با حضور اساتید برگزیده ی کشوری تیزهوشان و کنکور

باسمه تعالی

اداره آموزش و پرورش منطقه جناح	**دبیرستان دوره اول عبدالرحیم گله داری**	نمره	مهر آموزشگاه
سوالات ارزشیابی نوبت: اول	درس: علوم تجربی	پایه: هشتم	
شامل ۲۵ سوال در ۳صفحه	تاریخ آزمون:۹۹/۱۰/۲۰	مدت امتحان: ۴۰ دقیقه	
نام و نام خانوادگی	**شعبه کلاس**	شماره صندلی	نام دبیر / آموزگار
			مریم زینی

ردیف	سؤالات	بارم
۱	از وسیله روبرو برای جداسازی چه موادی می توان استفاده کرد ؟ 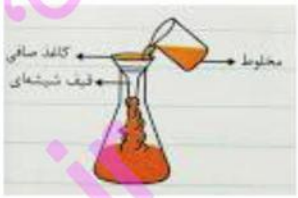 الف) مخلوط آب و الکل ب) مخلوط روغن و آب ج) مخلوط خاک و آب د) مخلوط آب و نمک	۱
۲	موادی که PH آن بیشتر از ۷ است ، خاصیت ..... دارند . الف) اسیدی ب) بازی	۱
۳	آب نمک ، نوعی ..... است . الف) مخلوط همگن ب) حلال ج) سوسپانسیون د) مخلوط ناهمگن	۱
۴	در اثر سوختن چوب ، کدام ماده تولید نمی شود ؟ الف) کربن دی اکسید ب) هیدروژن ج) آب د) گرما و نور	۱
۵	با توجه به شکل کدام شمع زودتر خاموش می شود (شمع ها هم اندازه اند) ؟ چرا؟ 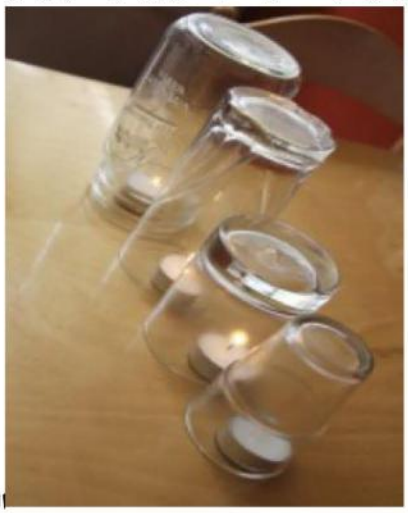 الف)ظرف بزرگتر- زیرا سرد می شود ب) ظرف بزرگتر -زیرا اکسیژن کم است ج)ظرف کوچکتر- زیرا سرد می شود د) ظرف کوچکتر- زیرا اکسیژن کم است	۱
۶	(با ریختن مقداری پودر سفید رنگ در آب ،به تدریج محلول به رنگ آبی در آمد و بوی تندی به مشام رسید و ظرف سرد شد) نوع واکنش را مشخص کنید. الف) گرماگیر – شیمیایی ب) گرماده – شیمیایی ج) گرماگیر – فیزیکی د) گرماده – فیزیکی	۱

آکادمی تیزلاین، قویترین پلتفرم آموزشی تیزهوشان www.tizline.ir

mathmovie6 Tizline.ir
www.Tizline.ir @tizline ۰۹۳۳ ۳۸۴ ۰۲۰۲ ۵۰۰۰۲۶۹۱۳۲۴ ۰۲۱۹۱۳۰۲۲۰۲

با حضور اساتید برگزیده ی کشوری تیزهوشان و کنکور

مجری همایش کلاس و آزمون در سراسر کشور

۷	راه شناسایی گاز اکسیژن کدام است؟ الف) کبریت نیمه افروخته را خاموش می کند ب) کبریت نیمه افروخته را روشن می کند ج) آب آهک را کدر می کند	۱
۸	موادی که سرعت واکنش شیمیایی را در بدن زیاد می کنند چه نام دارند؟ الف) واکنش دهنده ب) آنزیم ج) کاتالیزگر د) هورمون	۱
۹	به ذراتی ایزوتوپ گفته می شود که ..... الف)در تعداد الکترون و پروتون با هم فرق دارند ب) در تعداد پروتون با هم فرق دارند ج) در تعداد الکترون و نوترون با هم فرق دارند د) در تعداد نوترون با هم فرق دارند	۱
۱۰	با توجه به تصویر زیر مقادیر عدد اتمی و عدد جرمی اتم به ترتیب چقدر است ؟ 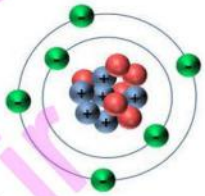 الف) عدد اتمی ۶ - عدد جرمی ۱۲ ب) عدد اتمی ۱۲ - عدد جرمی ۶ ج) عدد اتمی ۱۲ - عدد جرمی ۱۸ د) عدد اتمی ۱۸ - عدد جرمی ۱۲	۱
۱۱	نام ذره چیست؟ 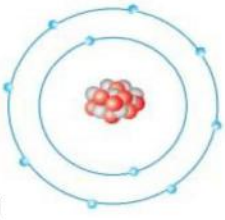 الف) یون نئون ب) اتم نئون ج) یون اکسیژن د) اتم اکسیژن	۱
۱۲	کدامیک از اعمال زیر جزء اعمال انعکاسی محسوب می شود ؟ الف) تفکر ب) حرف زدن ج) عطسه د) تنفس	۱
۱۳	وظیفه هر بخش را مشخص کنید: مخچه: مرکز واپایش ضربان قلب در بدن مخ: تعادل بدن را در هر حالتی حفظ می کند. گره حیات: به ماتوانایی حرف زدن ،فکر کردن و حل مسئله می دهد.	۳
۱۴	کدام گزینه نوع عمل و رنگ ماهیچه قلبی را به درستی بیان می کند؟ الف) غیر ارادی، سفید- صورتی ب) ارادی، قرمز ج) ارادی ، سفید- صورتی د) غیرارادی ، قرمز	۱
۱۵	گیرنده صوتی در کدام قسمت گوش قرار دارد؟ الف) بخش حلزونی ب) پرده گوش ج) بخش نیم دایره ای د) مجرای شنوایی	۱
۱۶	کدام یک از موارد زیر از وظایف استخوان نیست؟ الف) شکل دادن به بدن ب) تولید مواد معدنی ج) تولید یاخته خونی د) محافظت از بعضی اندام ها	۱
۱۷	کدام عبارت نادرست است؟ الف) گیرنده های بویایی در بافت پوششی بینی است. ب) تشخیص رنگ ها توسط سلول های استوانه ای انجام می شود ج) در پوست سلول های گیرنده متفاوتی وجود دارد د) جلو زبان مزه شیرینی را تشخیص می دهد	۱

آکادمی تیزلاین، قویترین پلتفرم آموزشی تیزهوشان www.tizline.ir

با حضور اساتید برگزیده ی کشوری تیزهوشان و کنکور

مجری همایش کلاس و آزمون در سراسر کشور

۱۸	نوک بینی و لاله گوش از چه ماده ای ساخته شده است؟ الف) رباط ب) استخوان ج) غضروف د) زردپی	۱
۱۹	موارد ستون ها را به ردیف ها مرتبط کنید افزاینده قند خون — هورمون رشد تنظیم کلسیم خون — گلوکاکون مقابله با فشارهای روحی و جسمی — پاراتیروئید جذب کلسیم در استخوان — فوق کلیه	۱
۲۰	کدام عامل زیر ارثی نمی باشد ؟ الف) پیوستگی نرمه گوش ب) رنگ چشم ج) توانایی لوله کردن زبان د)پوکی استخوان	۱
۲۱	برای مقاوم سازی گوجه فرنگی در برابر سرما از چه روشی استفاده می شود؟ الف) قرار دادن ژن تولید سرما در دنا باکتری ب) استفاده از ژن لوزالمعده گاو ج) گرفتن ژن مقابله با سرما از برنج د) استفاده ژن موجود در نوعی ماهی	۱
۲۲	در تقسیم میتوز ،از یک یاخته ..... یکسان ایجاد می شود و تعداد فام تن های آن با یاخته اولیه ..... است . الف) دویاخته - یکسان ب) دو یاخته - متفاوت ج) چهار یاخته - یکسان د) چهار یاخته - متفاوت	۱
۲۳	در کدام مورد احتمال ابتلا به سرطان کمتر است؟ الف) استفاده از کود شیمیایی ب) استفاده از اشعه وای فای ج) مصرف غذای طبیعی د) مصرف سیگار	۱
۲۴	کدام جاندار زیر به روش جوانه زدن تکثیر می شود؟ الف) قارچ ب) هیدر ج) باکتری د) سیب زمینی	۱
۲۵	کدام جاندار هاگ تولید می کند؟ الف) باکتری ب) کپک نان ج) مخمر د) گل یاس	۱

« موفق باشید »

آکادمی تیزلاین فوق‌العاده آموزشی تیزهوشان www.tizline.ir

آکادمی تیزلاین در پایه هشتم

برگزار می کند :

www.tizline.ir
۰۲۱۴۴۱۳۶۹۷۵

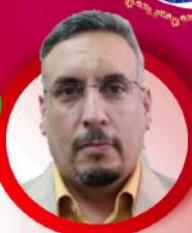

تخفیف

استاد مجید غلامی

کلاس آنلاین عربی
تیزهوشان هشتم

دوشنبه ها
۱۸:۱۵ تا ۱۹:۳۰
شروع از ۲۴ آبان

دوره سالانه

۱۵ جلسه
۶۰۰ هزار تومان

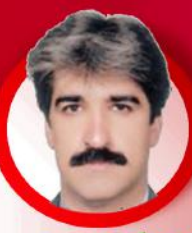

تخفیف

دکتر کاظم غریبی

کلاس آنلاین فارسی
تیزهوشان هشتم

شنبه ها
۱۸:۱۵ تا ۱۹:۳۰
شروع از ۱۵ آبان

دوره سالانه

۲۰ جلسه
۸۰۰ هزار تومان

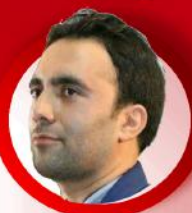

دکتر قربانی

کلاس آنلاین علوم
تیزهوشان هشتم

یکشنبه ها
۱۸:۱۵ تا ۱۹:۳۰
شروع از ۱۱ مهر

ترم یک دوره سالانه

۱۵ جلسه
۶۰۰ هزار تومان

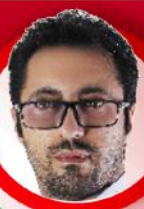

استاد مسعود بیگدلی

کلاس آنلاین ریاضیات
تیزهوشان هشتم

پنجشنبه ها
۱۸:۱۵ تا ۱۹:۳۰
شروع از ۱۵ مهر

ترم یک دوره سالانه

۱۵ جلسه
۶۰۰ هزار تومان

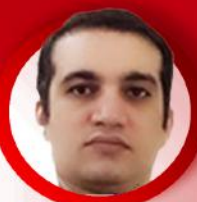

استاد میثم بهرامی

کلاس آنلاین ریاضیات
تیزهوشان هشتم

چهارشنبه ها
۲۰ تا ۲۱:۱۵
شروع از ۱۴ مهر

ترم یک دوره سالانه

۱۵ جلسه
۹۰۰ هزار تومان

وی ای پی
ظرفیت ۲۰ نفر

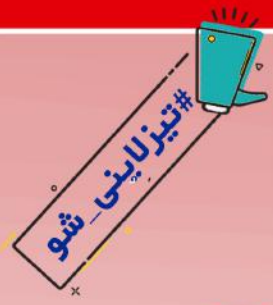

المپیاد های سطح یک و دو

ریاضی ، فیزیک، شیمی و زیست شناسی

شروع از هفته پایانی آبان

ثبت نام در سایت رسمی
www.tizline.ir
tizline.ir

۰۲۱-۹۱۳۰۲۲۰۲

۰۹۳۳-۳۸۴ ۰۲۰۲

تخفیف ویژه تیزلاینی ها در فارسی ، عربی و المپیاد سطح یک و دو

آکادمی تیزلاین

برگزار می کند:

دوره سالانه

تخفیف ویژه برای تیزلاینی ها

www.tizline.ir
۰۲۱۴۴۱۳۶۹۷۵

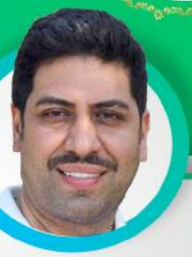

دکتر رضا رحمت اله زاده

کلاس آنلاین المپیاد
شیمی (سطح یک)

شنبه‌ها ۲۰ تا ۲۱:۱۵
شروع از ۲۲ آبان

۱۵ جلسه
۶۰۰ هزار تومان

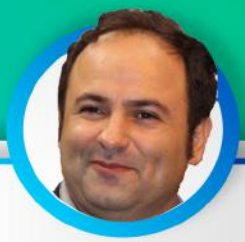

دکتر افشین بهمرام

کلاس آنلاین المپیاد
ریاضی (سطح یک)

یکشنبه‌ها ۲۰ تا ۲۱:۱۵
شروع از ۲۳ آبان

۱۵ جلسه
۶۰۰ هزار تومان

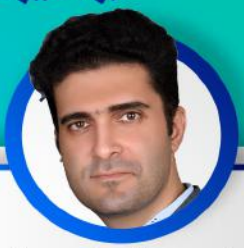

دکتر میثم کوهگرد

کلاس آنلاین المپیاد
فیزیک (سطح یک)

پنجشنبه‌ها ۱۸:۱۵ تا ۱۹:۳۰
شروع از ۲۷ آبان

۱۵ جلسه
۶۰۰ هزار تومان

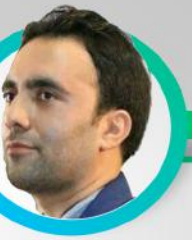

دکتر قربانی

کلاس آنلاین المپیاد
زیست‌شناسی (سطح یک)

سه‌شنبه‌ها ۱۸:۱۵ تا ۱۹:۳۰
شروع از ۲۵ آبان

۱۵ جلسه
۶۰۰ هزار تومان

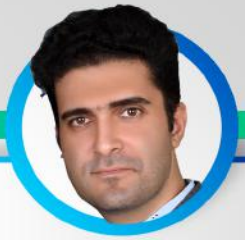

دکتر میثم کوهگرد

کلاس آنلاین المپیاد
فیزیک (سطح دو)

پنجشنبه‌ها ۲۰ تا ۲۱:۱۵
شروع از ۲۷ آبان

۲۰ جلسه
۸۰۰ هزار تومان

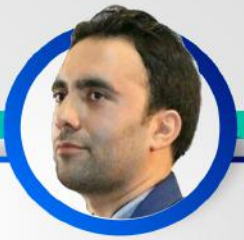

دکتر قربانی

کلاس آنلاین المپیاد
زیست‌شناسی (سطح دو)

سه‌شنبه‌ها ۲۰ تا ۲۱:۱۵
شروع از ۲۵ آبان

۲۰ جلسه
۸۰۰ هزار تومان

#تیزلاینی_شو

ثبت نام در سایت رسمی

tizline.ir
www.tizline.ir

۰۹۳۳-۳۸۴ ۰۲۰۲

۰۲۱-۹۱۳۰۲۲۰۲

مجری همایش کلاس و آزمون در سراسر کشور

با حضور اساتید برگزیده ی کشوری تیزهوشان و کنکور

تقویم آموزشی آکادمی تیزلاین

سال ۱۴۰۱-۱۴۰۰

#تیزلاینی_شو

ترم تابستان

آغاز ثبت نام: ۱۰ خرداد

شروع دوره: ۱۲ تیر

پایان دوره: ۲۰ شهریور

۱۰ جلسه

ترم یک دوره سالانه

آغاز ثبت نام: ۱ شهریور

شروع دوره: ۱۰ مهر

پایان دوره: ۱۸ دی

۱۵ جلسه

ترم دو دوره سالانه

آغاز ثبت نام: ۱ دی

شروع دوره: ۱ بهمن

پایان دوره: ۲۵ اردیبهشت

۱۵ جلسه

آنلاین تخصص ماست

کلاس ، آزمون ، مشاوره ، تکلیف

ثبت نام در سایت رسمی آکادمی تیزلاین www.Tizline.ir

آزمون های هماهنگ از ۲۵ مهر تا ۱۱ اردیبهشت